IMIĘ:.....

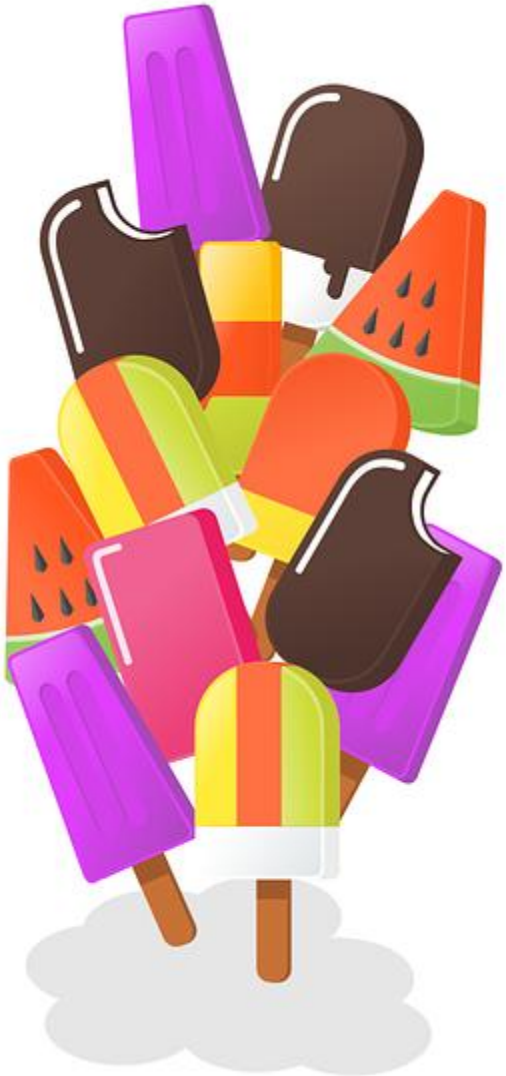

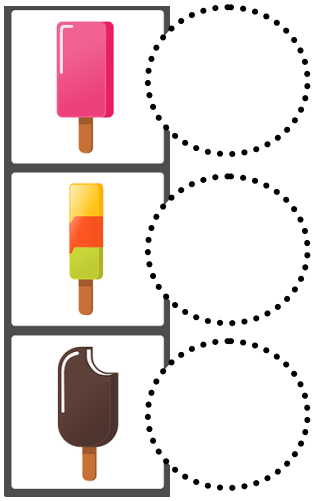

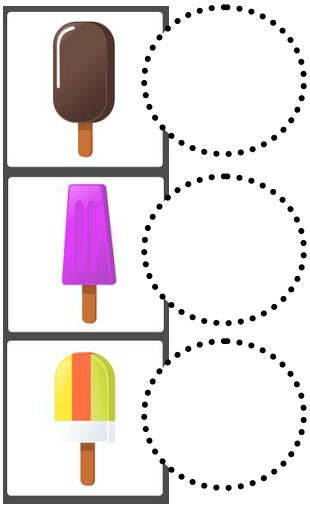

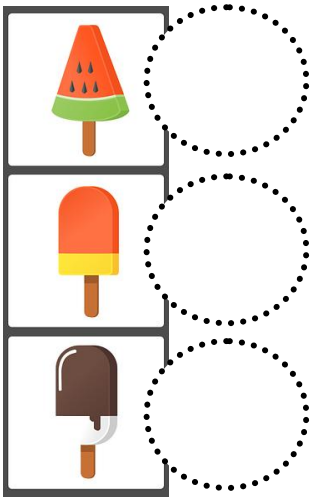

LODOWE PRZELICZANIE

Policz, a następnie w wyznaczonym miejscu narysuj tyle kresek ile jest poszczególnych lodów.

IMIĘ:.....

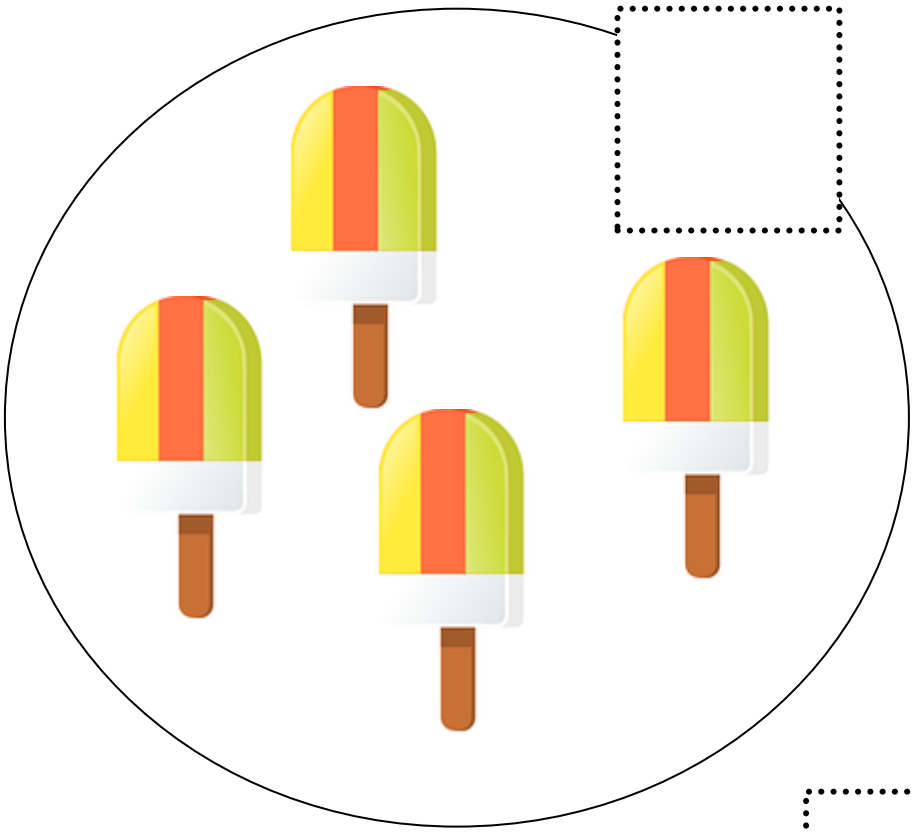

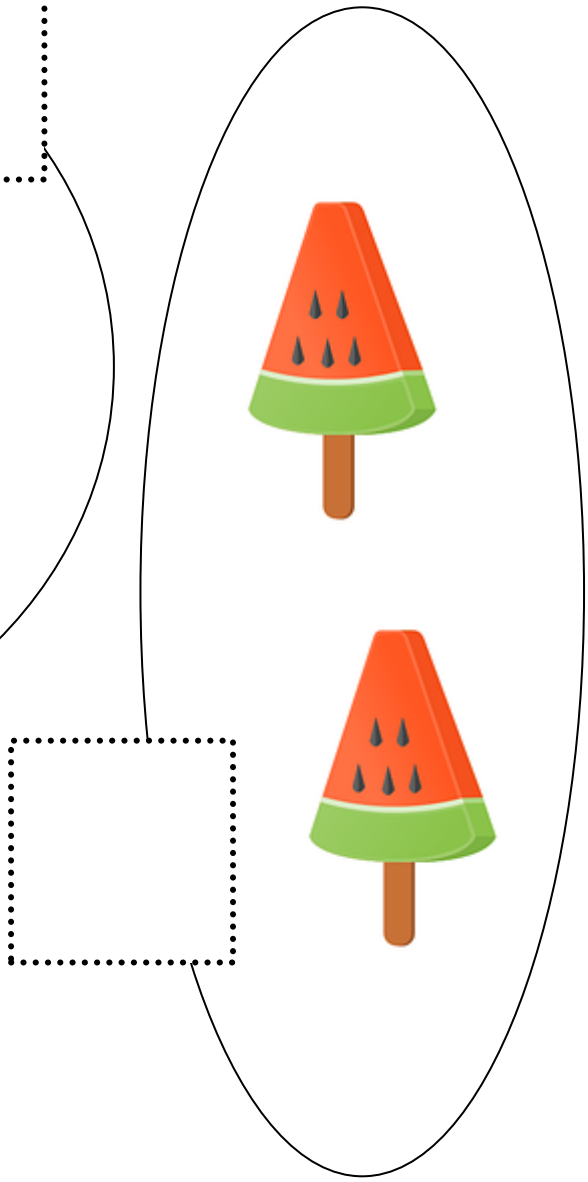

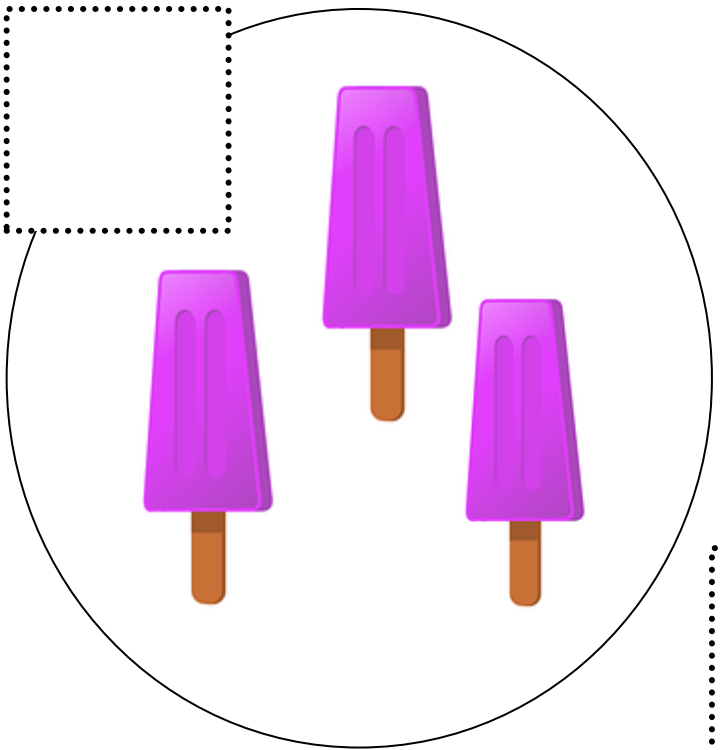

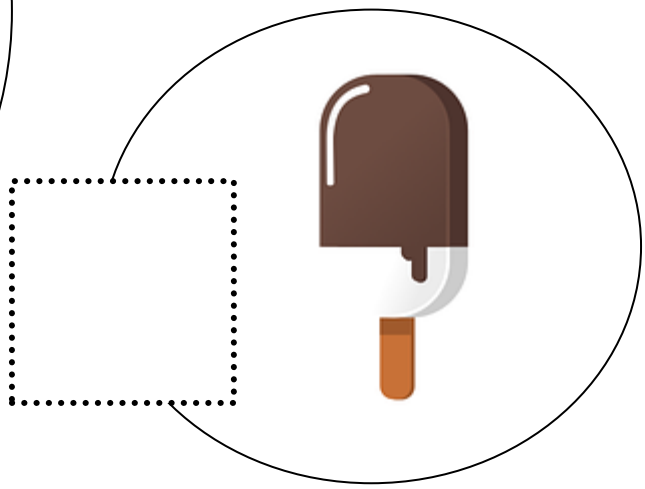

LODOWE PRZELICZANIE

Policz, a następnie w wyznaczonym miejscu narysuj tyle kresek ile jest poszczególnych przedmiotów w poniższych zbiorach.

IMIĘ:.....

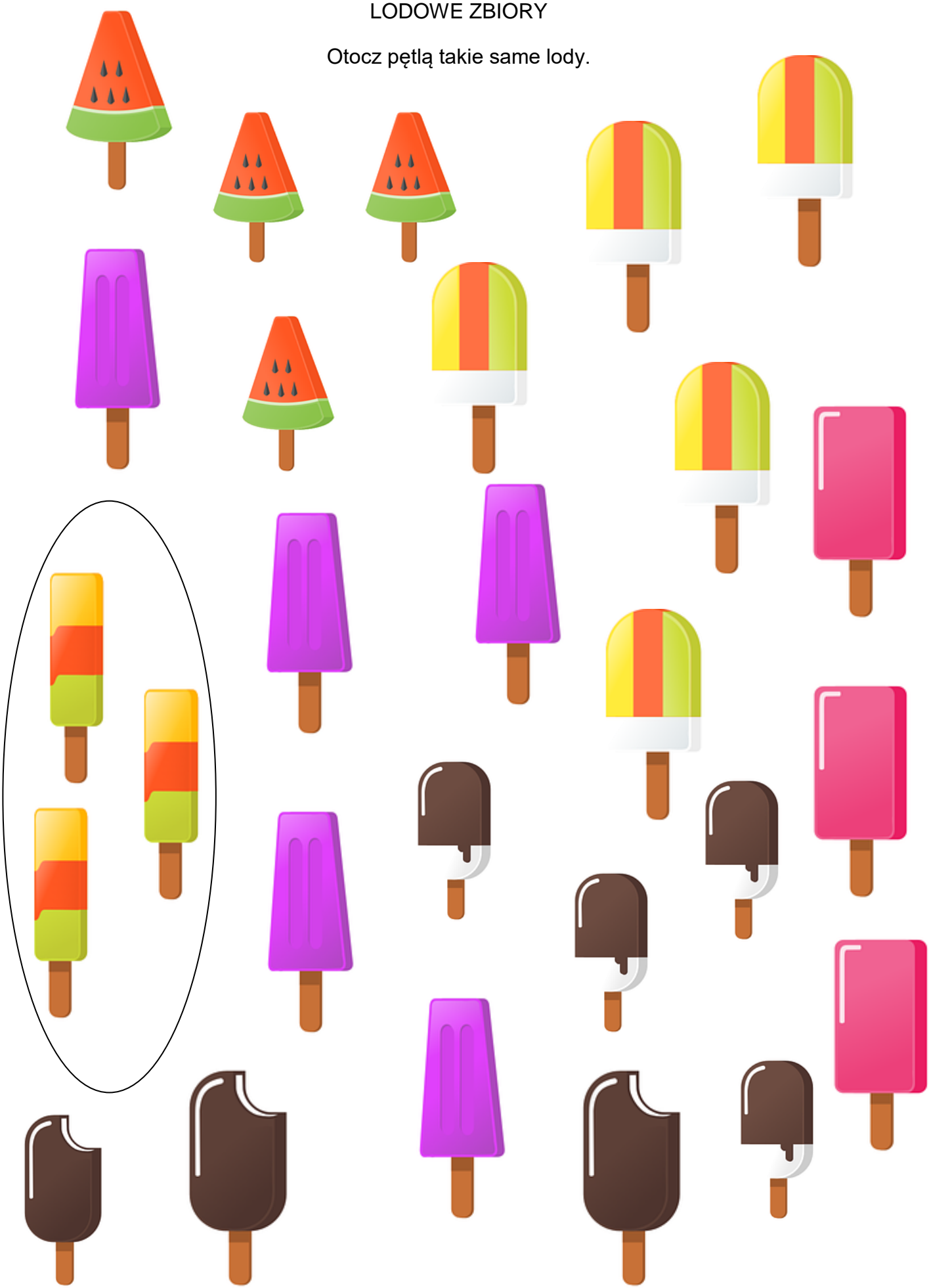

LODOWE ZBIORY

Otocz pętlą takie same lody.

IMIĘ:.....

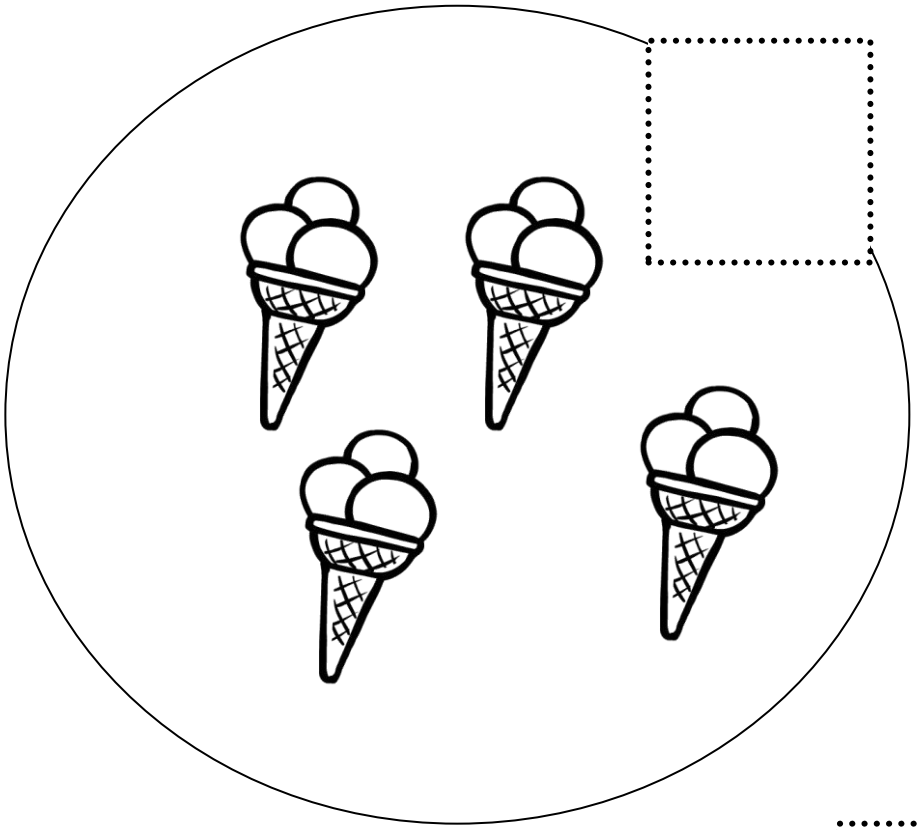

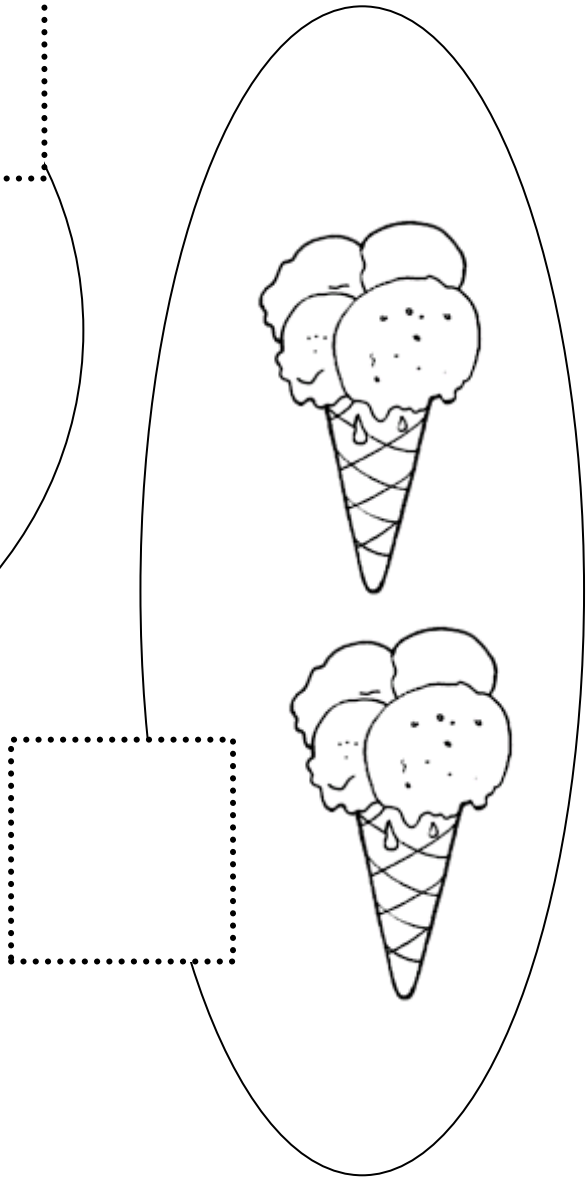

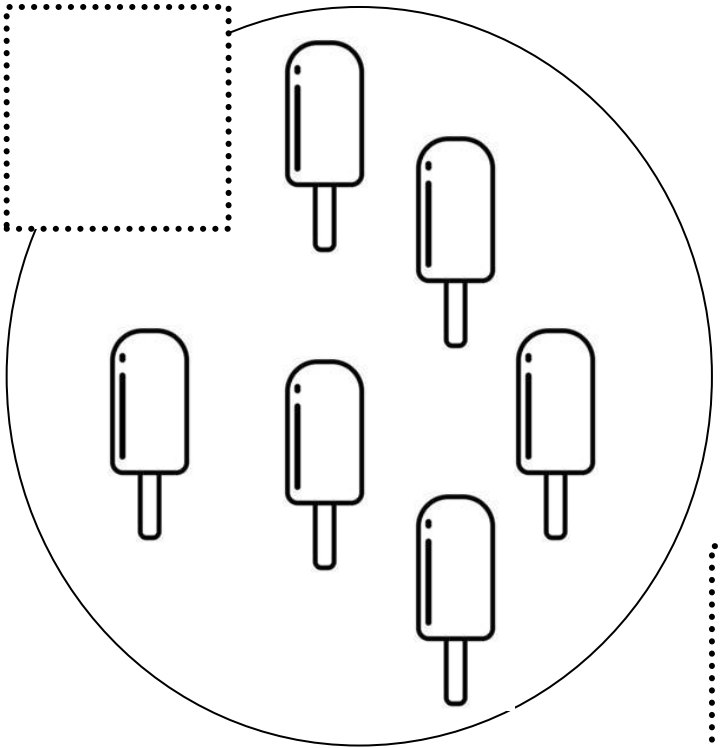

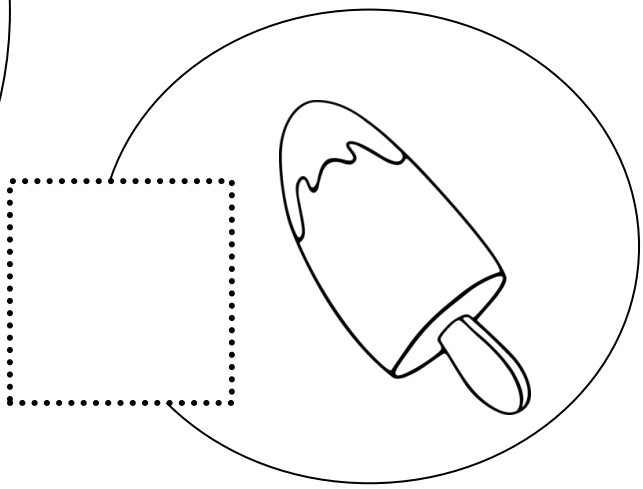

LODOWE PRZELICZANIE

Policz, a następnie w wyznaczonym miejscu narysuj tyle kresek ile jest poszczególnych przedmiotów w poniższych zbiorach.